L'ARROSSAR
BASSA I CONREU

Àmbit DELTA 6

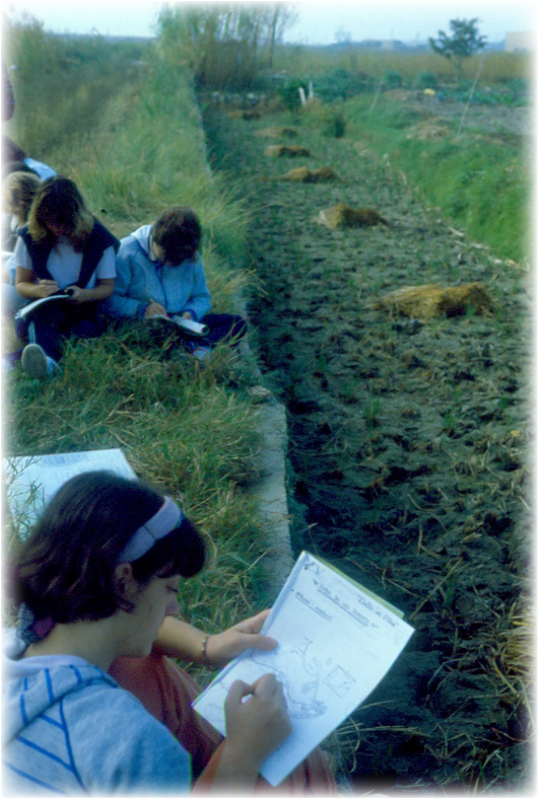

Quadern de treball
Cicle Superior de Primària /
1r Cicle d'ESO

Amb la col.laboració de:

Riet Vell Reserva de SEO/BirdLife

SEO BirdLife

Camp d'Aprenentatge del delta de l'Ebre

Aus aquàtiques

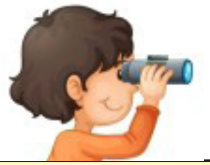

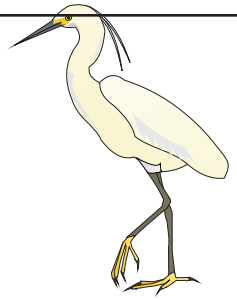

Nom	On viu	Com es mou

Arrossar
Cordó
Desguàs
Sèquia

Camina per terra
Camina per l'aigua
Neda
Vola

Fauna aquàtica

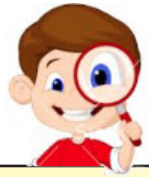

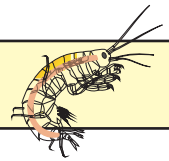

Nom	On viu	Com es mou
Insectes		
Crustacis		
Mol·luscs		
Altres invertebrats		
Peixos, amfibis i rèptils		

Arrossar
Desguàs
Sèquia

Camina
Neda
S'arrossega
No es mou

L'arrossar

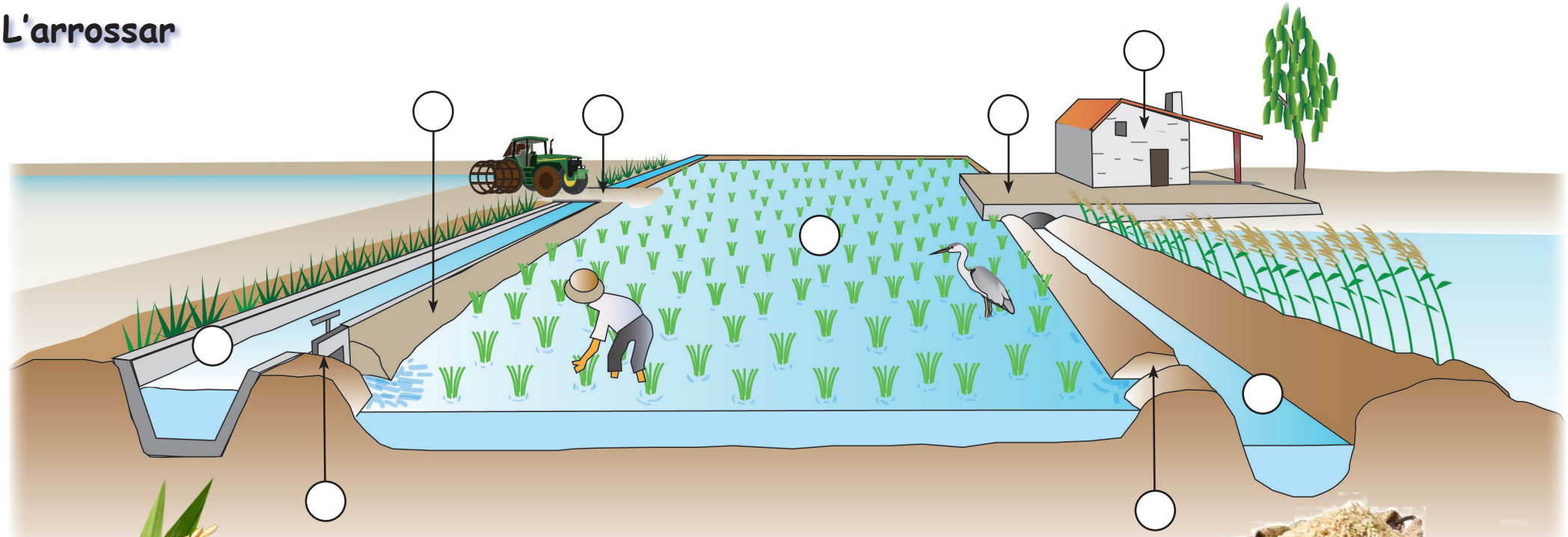

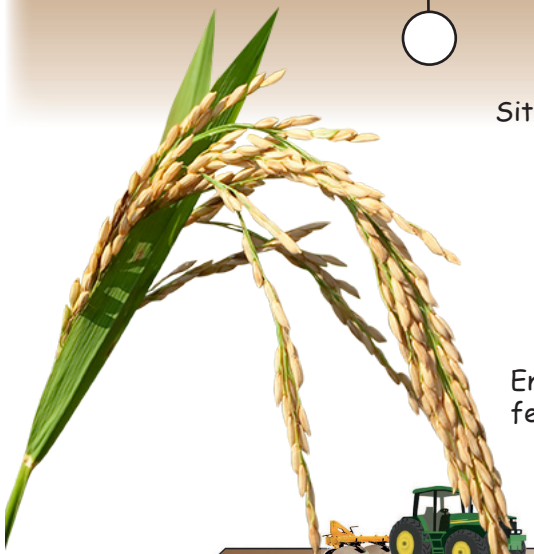

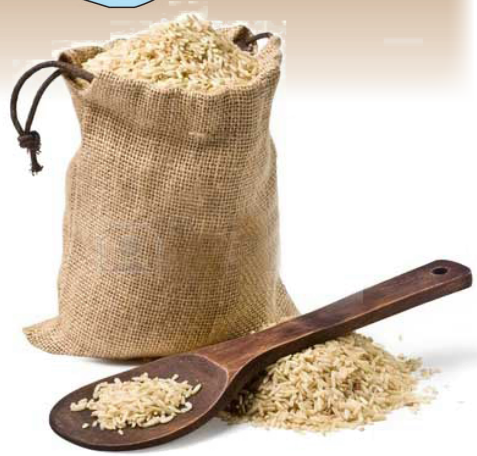

Situa els elements de l'arrossar posant el número corresponent dins de cada cercle:

1. Quadre
2. Cordó
3. Séquia
4. Boquera d'entrada
5. Desguàs
6. Boquera de sortida
7. Entrador
8. Mas
9. Sequer

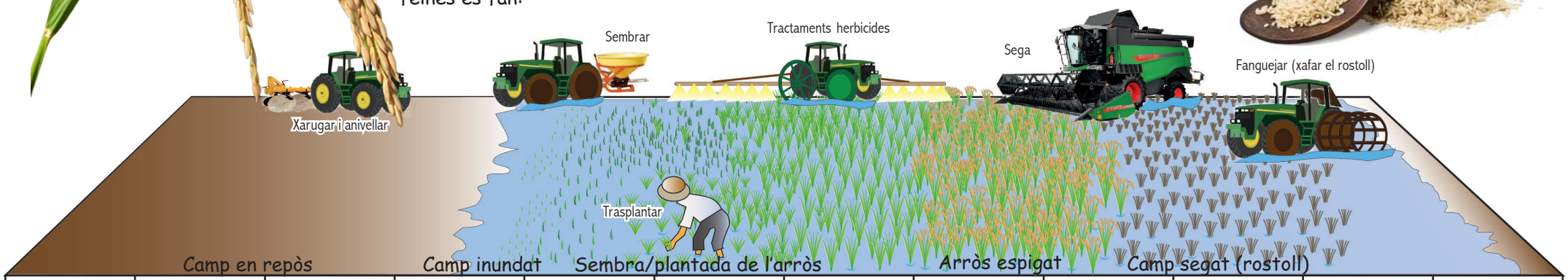

Encercla en el dibuix reproduït a sota en quin estat has trobat els camps d'arròs i quines feines es fan:

gen.	febr.	març	abr.	maig	juny	jul.	ag.	set.	oct.	nov.	des.
HIVERN			PRIMAVERA			ESTIU			TARDOR		

Elaboració de l'arròs

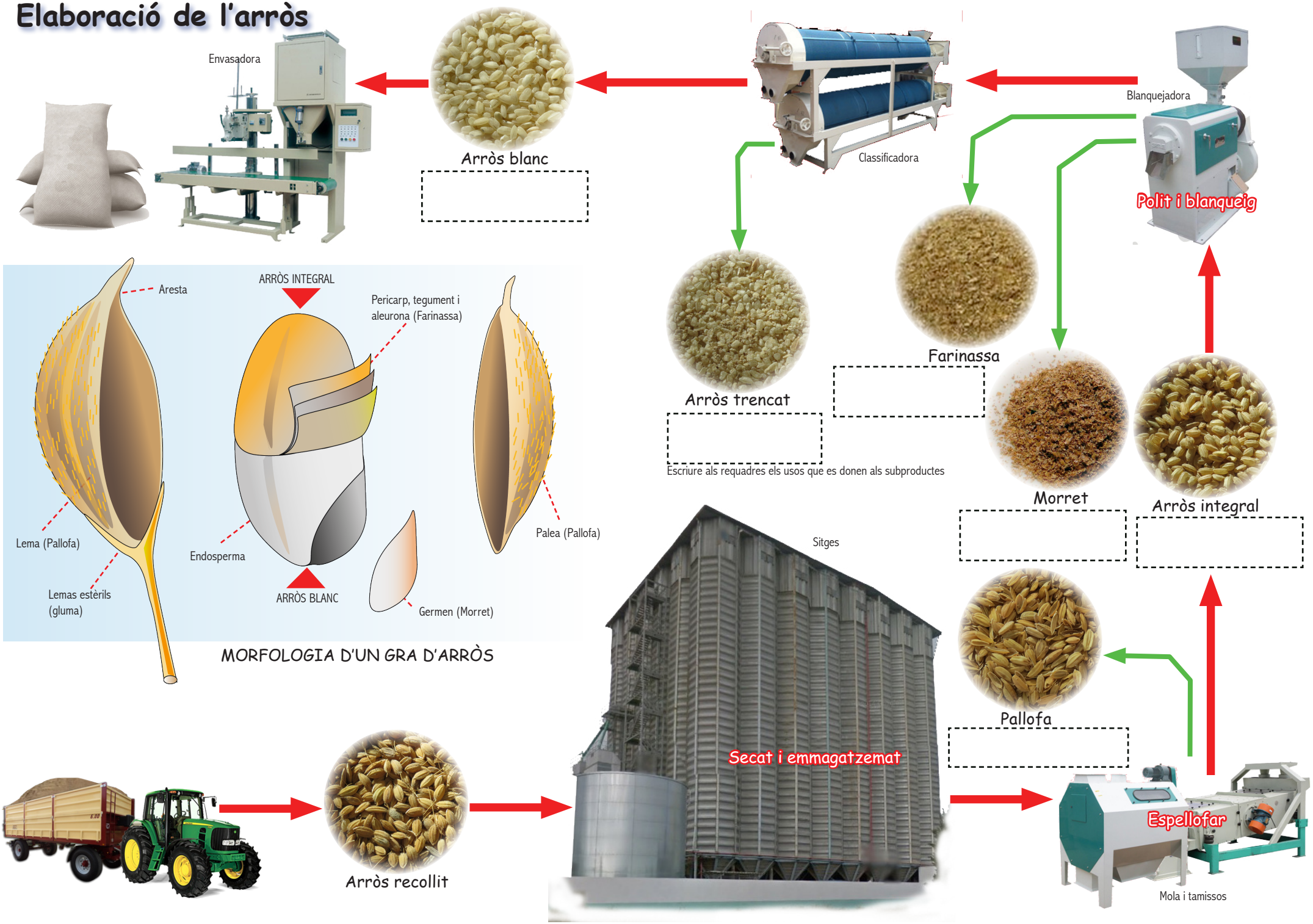

Esquema de la circulació de l'aigua al Delta

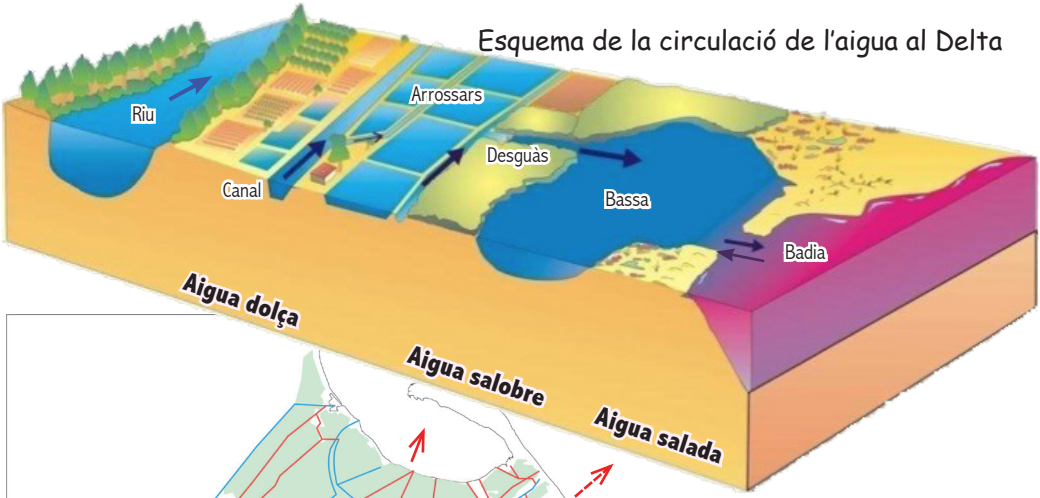

Xarxa de rec al Delta

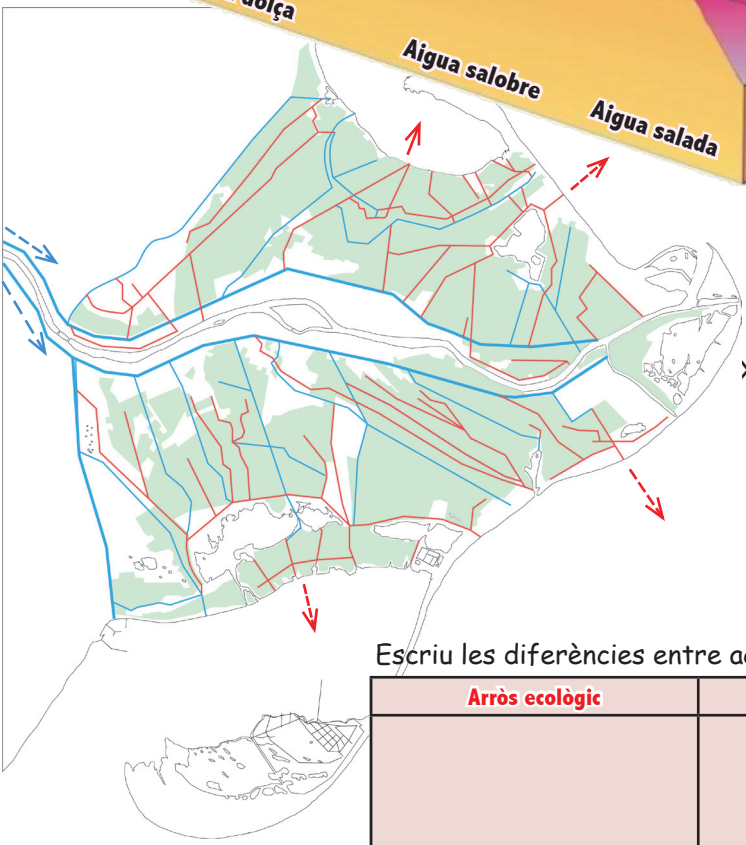

Canals principals

Desguassos

Arrossars

Escriu les diferències entre aquests tipus de conreu

Arròs ecològic	Arròs convencional

© CdA delta de l'Ebre
1a edició: setembre del 2016